ESERCIZI

1) Disegna il segmento CD-EF-GH

2) Disegna la retta r: su di essa traccia il segmento CD

3) Disegna il segmento AB di 4 quadretti

3) Disegna il segmento CD di 3 quadretti, AB di 6 quadretti, EF di 4 quadretti

4) Ordina i segmenti dell'esercizio precedente, dal più lungo al più corto

5) Disegna la retta r e, su di essa, due semirette che hanno come inizio il punto C.

6) Disegna il segmento AB e il segmento CD, in modo che CD sia il doppio di AB

7) Disegna il segmento AB e il segmento CD, in modo che CD sia il triplo di AB

8) Disegna una retta, una semiretta è un segmento e nominali in maniera corretta.